ETAPE 1 SERIE JAUNE- grandeurs et mesures

LES BALANCES

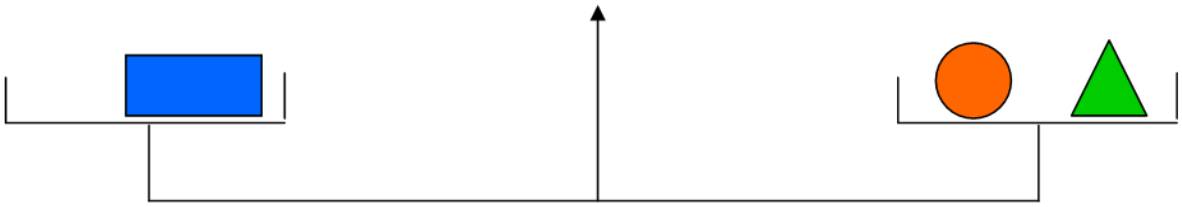

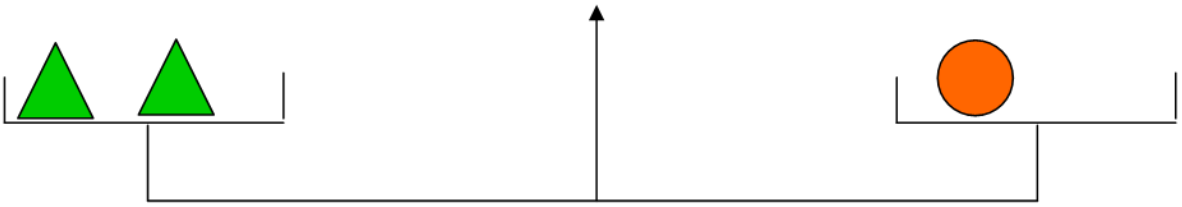

Ces deux balances sont en équilibre.

Dessinez la balance où l'on pèsera 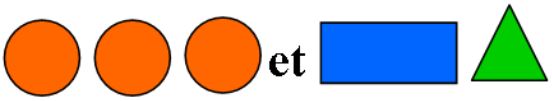 **et**

D'après Défimaths CM2, RETZ , 2000

SOLUTIONS ETAPE 1

SERIE JAUNE

Les balances

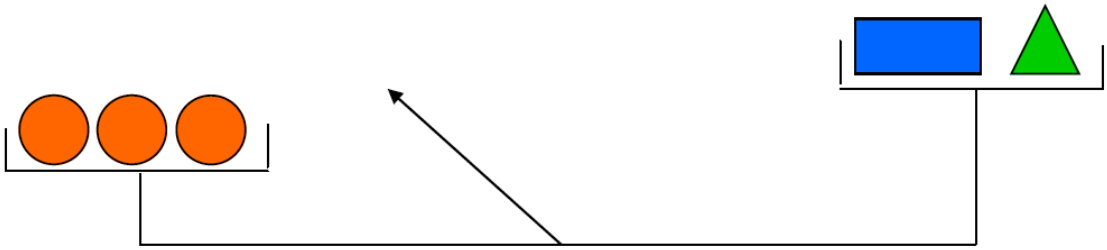

Dans la première balance, on peut remplacer le ● par ▲ ▲

Donc ▬ = ▲ ▲ ▲

Dans la 3ème balance, on a donc: ● ● ● et ▲ ▲ ▲ ▲

Mais ● = ▲ ▲

Pour être en équilibre, il faudrait ▲ ▲ ▲ ▲ ▲ ▲ sur le 2ème plateau